〔注　意　事　項〕

1．問題用紙は、１枚です。

2．答案用紙は、２枚あります。
「答案用紙Ａ」：柱（はしらづえ）杖図を選択した場合の１枚
「答案用紙Ｂ」：矩計図を選択した場合の１枚

3．この封筒、問題用紙、「答案用紙Ａ」及び「答案用紙Ｂ」の４箇所全てに、試験場、受験番号及び氏名を記入して下さい。

4．試験開始後、選択要求図書において、柱（はしらづえ）杖図を選択した場合は「答案用紙Ａ」を、矩計図を選択した場合は「答案用紙Ｂ」を使用し、この封筒の答案用紙の選択欄にある答案用紙Ａ・答案用紙Ｂのいずれか一つを○で囲んで下さい。

5．選択しなかった答案用紙（１枚）は、この封筒に入れて下さい。

6．試験開始90分経過後、選択しなかった答案用紙（１枚）を入れたこの封筒を回収しますので、それまで（試験開始後90分）の間に答案用紙の選択を行って下さい。なお、回収後は答案用紙の選択の変更は一切できません。

7．問題用紙については、試験終了まで試験室に在室した者に限り、持ち帰りを認めます。（中途退出者については、持ち帰りを禁止します。）

8．「試験問題」を十分に読んだうえで、「設計製図の試験」に臨むようにして下さい。なお、設計与条件に対して解答内容が不十分な場合には、「設計条件・要求図書に対する重大な不適合」等と判断されます。

試　験　場		受 験 番 号			－							氏　　名		答案用紙の選択	選択した答案用紙を○で囲んで下さい。	
															答案用紙Ａ	答案用紙Ｂ

平成30年 木造建築士試験「設計製図の試験」 × 答案用紙A

［この答案用紙は、柱 杖（はしらづえ）図を選択した場合の専用答案用紙です。］

2階平面図　縮尺1／100　（1目盛は9.1mmで半間＝3尺を表す。）

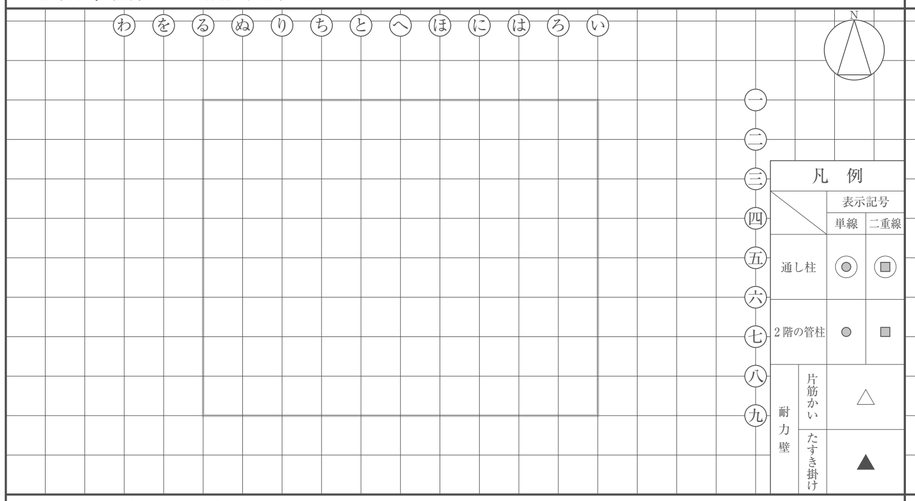

2階小屋伏図　縮尺1／100　（1目盛は9.1mmで半間＝3尺を表す。）

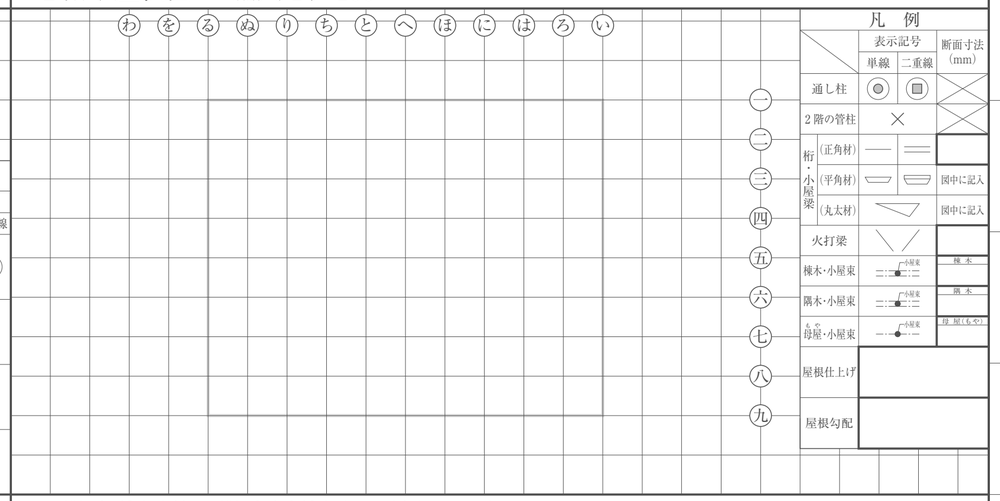

1階平面図　縮尺1／100　（1目盛は9.1mmで半間＝3尺を表す。）

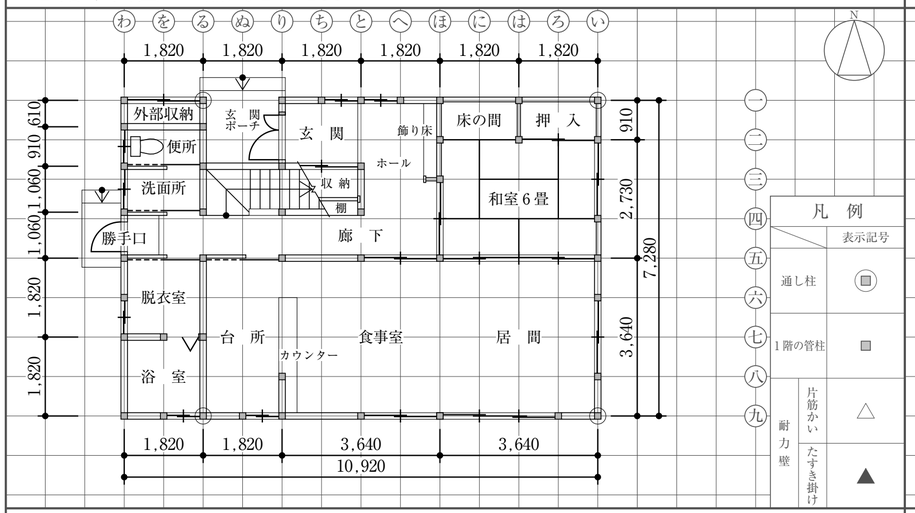

2階床伏図兼1階小屋伏図　縮尺1／100　（1目盛は9.1mmで半間＝3尺を表す。）

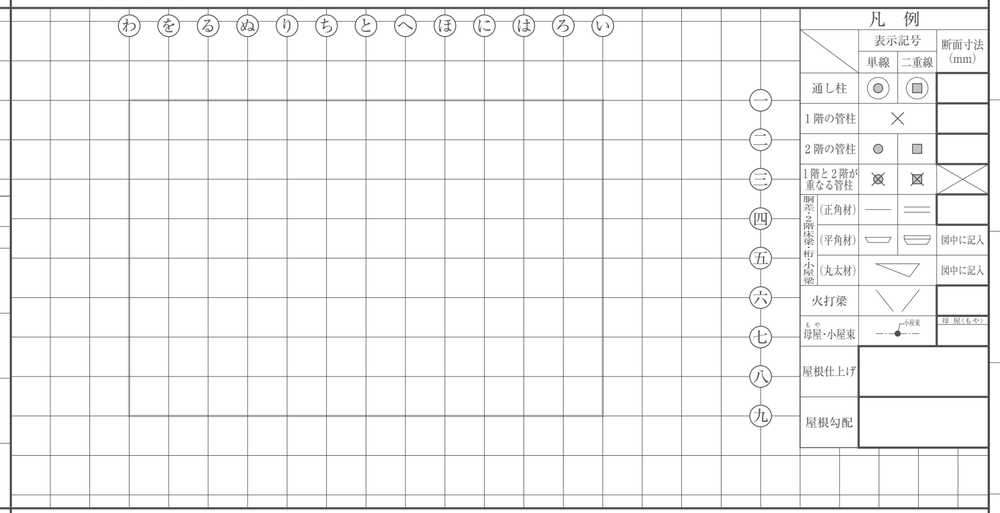

基礎伏図　縮尺1／100　（1目盛は9.1mmで半間＝3尺を表す。）

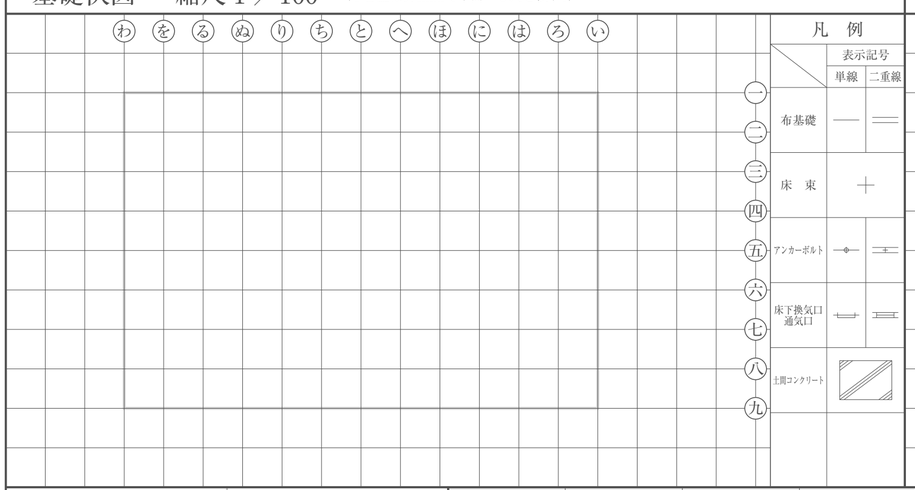

軸組図（南側外壁面㊾通り〈㋑～�わ〉）　縮尺1／100　（1目盛は9.1mmで半間＝3尺を表す。）

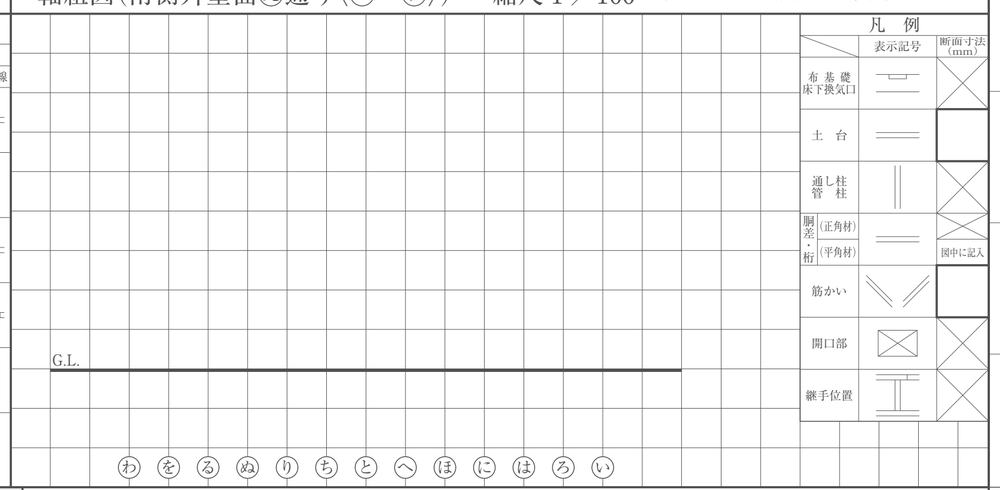

柱 杖（はしらづえ）図　縮尺1／10　（1目盛は30.3mmで1尺を表す。）　A

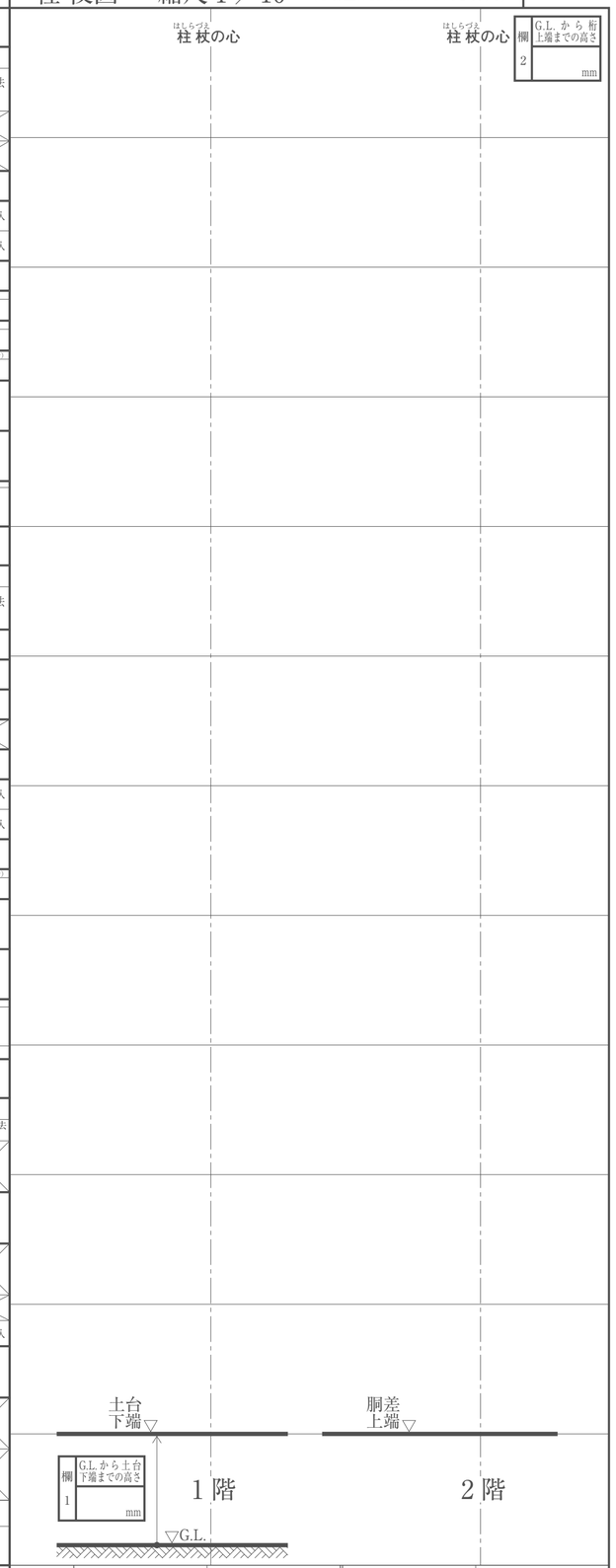

試験場	受験番号	1	2	3	4
氏　名	※右欄には記入しないこと。	5	6	7	8

主要構造部材表［木拾い書］

2階床伏図兼1階小屋伏図における胴差、2階床梁、桁及び1階小屋梁について、平角材、丸太材の木拾いを行い、下欄に記入すること。なお、正角材は木拾いを行わなくてよい。

部材名称	断面寸法(mm)	定尺長さ(mm)	本数	断面寸法(mm)	定尺長さ(mm)	本数	断面寸法(mm)	定尺長さ(mm)	本数
胴差 2階床梁 桁	幅 × せい			幅 × せい			幅 × せい		
	幅 × せい			幅 × せい			幅 × せい		
	幅 × せい			幅 × せい			幅 × せい		
1階小屋梁									

凡例

部材名称	合　印	部材名称	合　印
胴差・桁	☒	回り縁	
土　台	☒	鴨居（下端）	
貫		敷居（上端）	

平成30年 木造建築士試験「設計製図の試験」 × × 答案用紙B ×

［この答案用紙は、矩計図を選択した場合の専用答案用紙です。］

矩計図　縮尺１／20　（１目盛は10mm）　B

２階平面図　縮尺１／100　（１目盛は9.1mmで半間＝３尺を表す。）

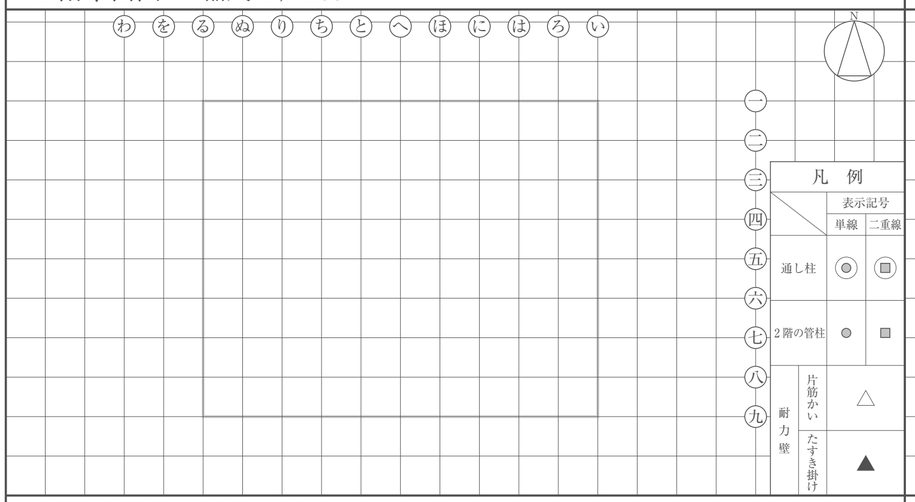

２階小屋伏図　縮尺１／100　（１目盛は9.1mmで半間＝３尺を表す。）

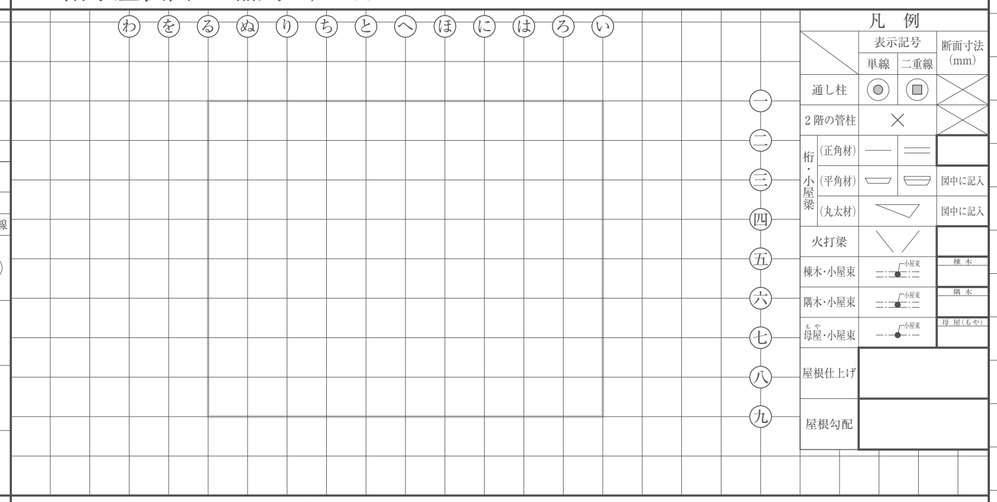

１階平面図　縮尺１／100　（１目盛は9.1mmで半間＝３尺を表す。）

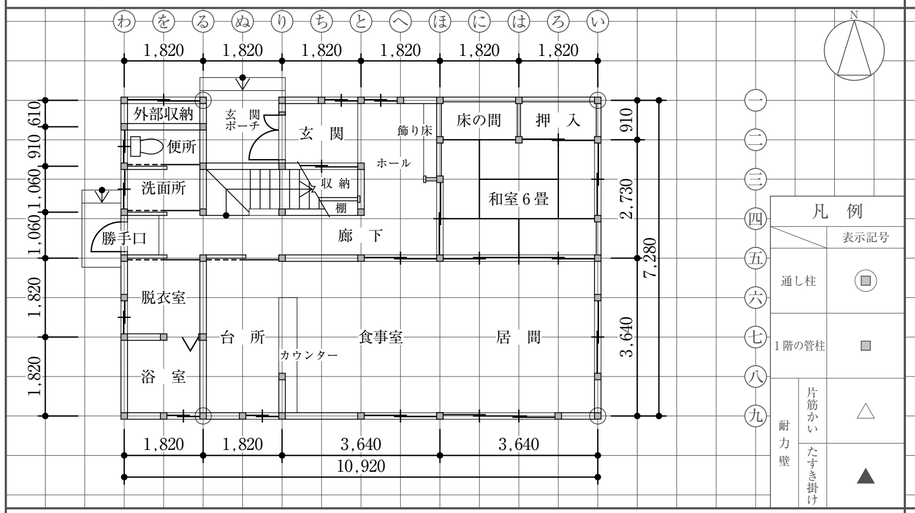

２階床伏図兼１階小屋伏図　縮尺１／100　（１目盛は9.1mmで半間＝３尺を表す。）

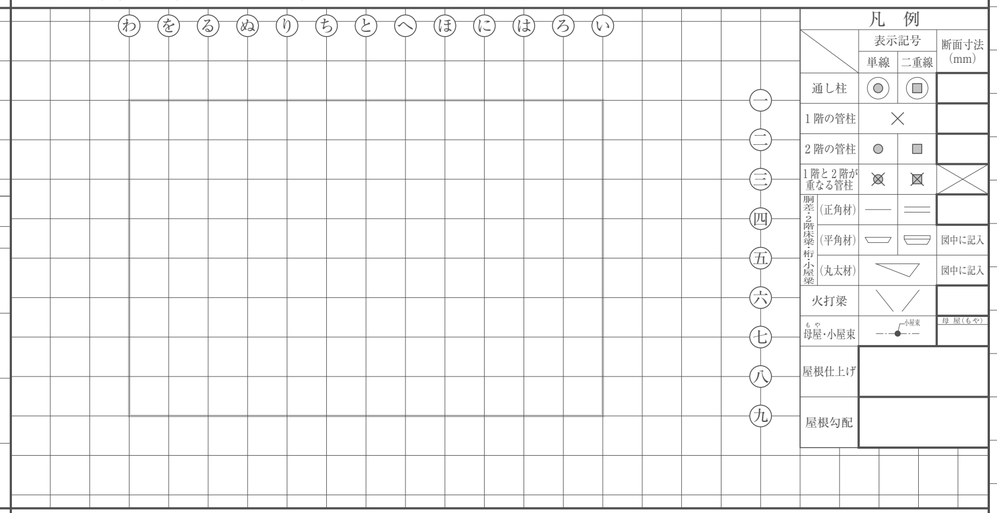

基礎伏図　縮尺１／100　（１目盛は9.1mmで半間＝３尺を表す。）

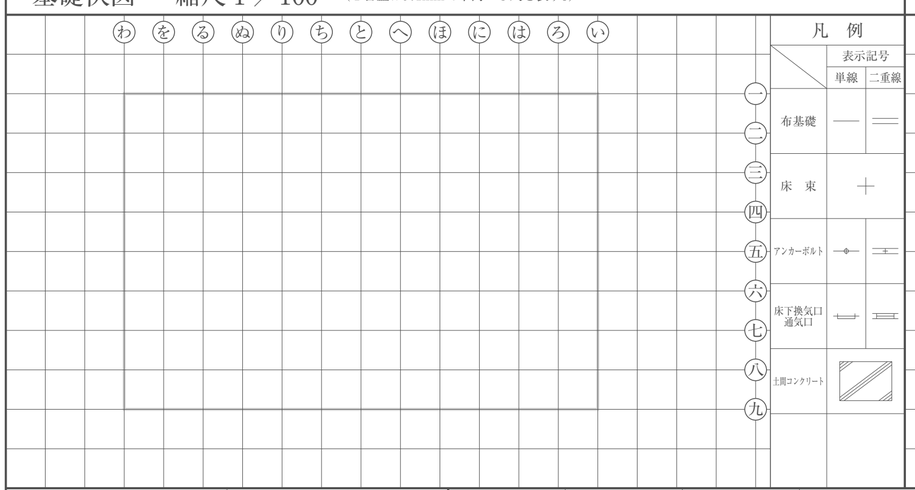

軸組図（南側外壁面㊉通り〈㋑～�わ〉）　縮尺１／100　（１目盛は9.1mmで半間＝３尺を表す。）

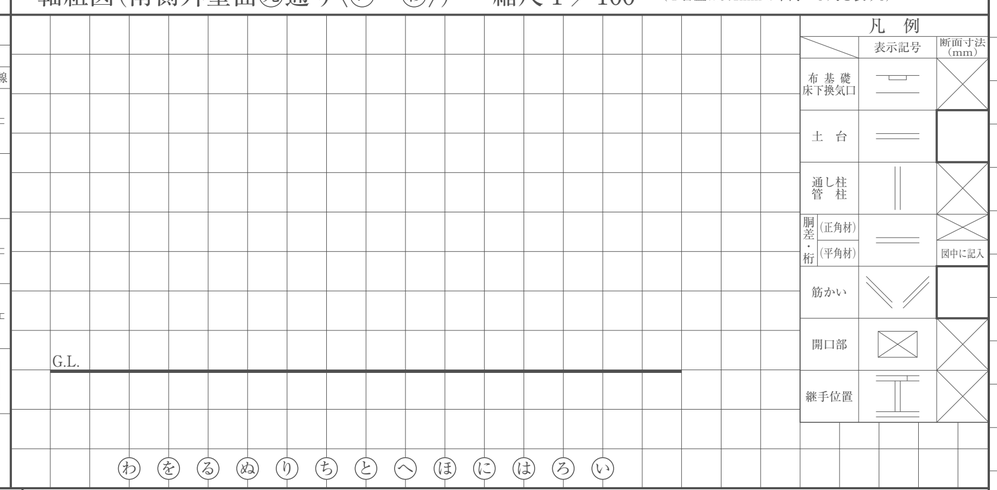

試験場	受験番号	1	2	3	4
	□□－□□□□□□				
氏　名	※右欄には記入しないこと。	5	6	7	8

主要構造部材表［木拾い書］

２階床伏図兼１階小屋伏図における胴差、２階床梁、桁及び１階小屋梁について、**平角材、丸太材の木拾いを行い、**下欄に記入すること。なお、**正角材は木拾いを行わなくてよい。**

部材名称	断面寸法(mm)	定尺長さ(mm)	本数	断面寸法(mm)	定尺長さ(mm)	本数	断面寸法(mm)	定尺長さ(mm)	本数
胴　差 ２階床梁 桁	幅　×　せい			幅　×　せい			幅　×　せい		
	幅　×　せい			幅　×　せい			幅　×　せい		
	幅　×　せい			幅　×　せい			幅　×　せい		
１階小屋梁									